1.

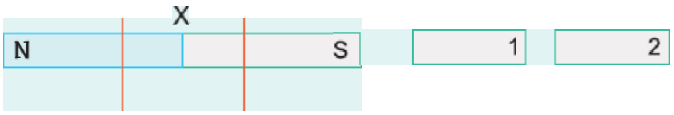

1 3
III

Şekil 1 Şekil 2

X mlknatlsı Şekil 1 deki gibi üç eşit parçaya ayrılıyor.
Buna göre, X mıknatısının parçalan Şekil 2 deki I, II, III gibi **yerleştlrlllrse hangi durumlarda mıknatıslar blrblrlnl lter?**

A) Yalnız I B) Yalnız II C) I ve II
D) II ve III E) I, II ve III

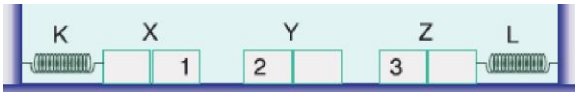

X, Y, Z mıknatıslan K ve L duvarlar arasına şekildeki gibi yerleştrilmiştlr. Y mıknatısı sabit tutulurken K yayı uzamış, L yayı sıkışmıştır. Buna güre, 1, 2, 2 kutuplan agağıdakilerden hangisi olabilir2 (X ve Z arasında bir etkileşim olmadığı kabul edilecektir.)

	1	2	3
A)	N	N	N
B)	N	N	s
C)	N	5	N
D)	S	N	N
E)	S	S	N

3.

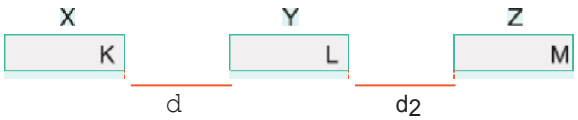

Ozdeş X, Y, Z mıknatlsları sürlünmesiz yatay düzlemde şekildeki gibi tutuluyor. Y mıknatısı serbest bırakıldığında ok yönünde hareket ediyor.
$d_1 <$ dl olduğuna göre, mlknatıslann K, L, M **kutuplan** aşağıdakilerden hangisi o amaz?

	K	L	M
A)	N	S	N
B)	N	S	S
C)	N	N	s
D)	S	N	N
E)	S	N	s

4.

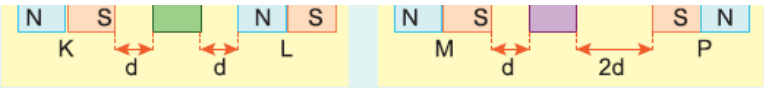

Şekil I Şekil II

X Y

Sürtünmesiz yatay düzlemde K ve L mıknatısı ile X demiri Şekil I deki gibi, M ve P mıknatısı ile Y demiri Şekil II deki gibi tutuluyor. **X ve Y serbest bırakılırsa aşağıdakilerden hangisi doğru olur?** (Mıknatıslar özdeştir.)

A) X, K mıknatısına doğru, Y de M ye doğru hareket eder.
B) X, L mıknatısına doğru, Y de M ye doğru hareket eder.
C) X hareket etmez, Y de M ye doğru hareket eder.
D) X hareket etmez, Y de P ye doğru hareket eder.
E) X ve Y hareket etmez.

5.

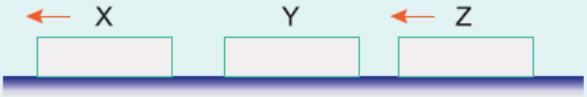

Sürtünmesiz yatay düzlemde X, Y, Z cisimleri şekildeki konumlarda tutuluyor. X ve Z serbest bıraklıdığında verilen oklar yönünde harekete geçiyor.

Buna göre, X, Y, Z cisimlerinden hangileri <u>kesinlikle</u> mıknatıstır?

A) Yalnız X B) X ve Y C) X ve Z
D) Y ve Z E) X, Y ve Z

6.

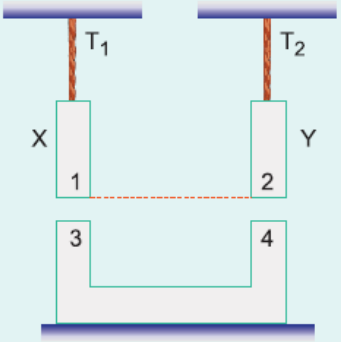

Ağırlıkları G olan özdeş X ve Y mıknatısları iplerle tavana asılmıştır.

İplerdeki gerilme kuvvetlerinden T_1, G den büyük, T_2 de G den küçük olduğuna göre mıknatısların 1, 2, 3, 4 kutupları aşağıdakilerden hangisi gibi olabilir?

	1	2	3	4
A)	N	N	N	N
B)	N	S	N	N
C)	N	N	S	S
D)	S	S	N	S
E)	S	N	N	S

www.derskitabicevaplarim.com

Cevaplar :
1)B, 2)C, 3)C, 4)C, 5)B, 6)D,